Système de valeurs

Déterminez la valeur de chaque élément pour trouver quel nombre remplace le point d'interrogation.

			10
			10
			11
10	9	?	